1.

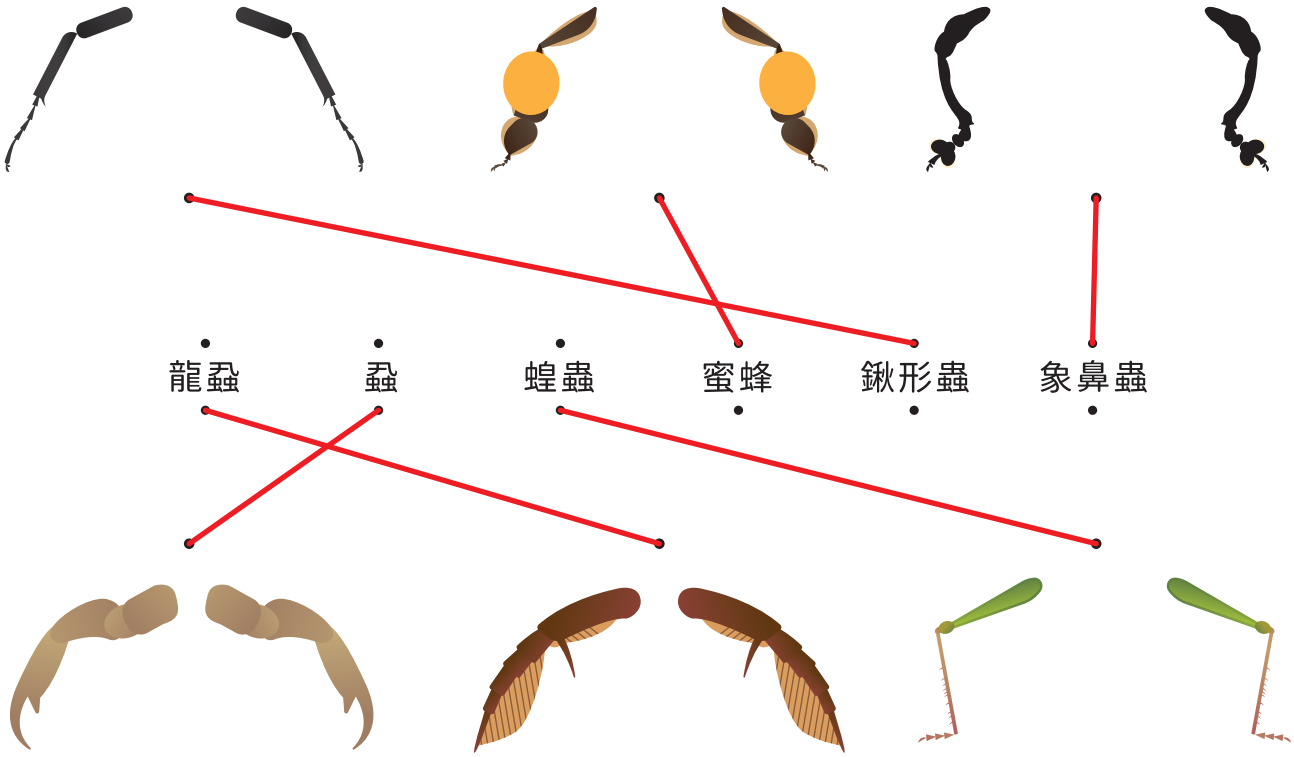

請連連看下列昆蟲是那種**足式**？

2.

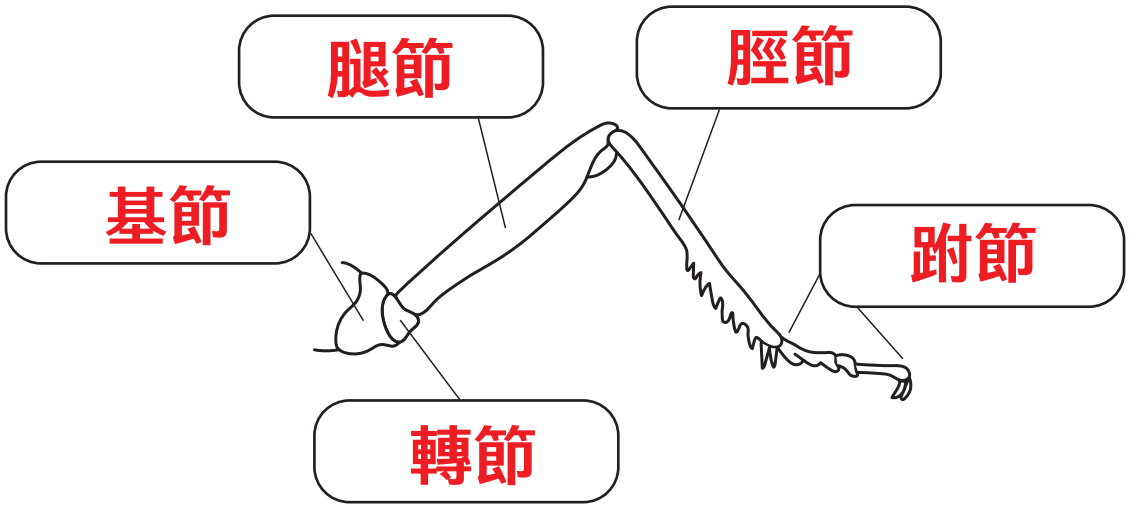

昆蟲的脚是那**五節**組成？

3.

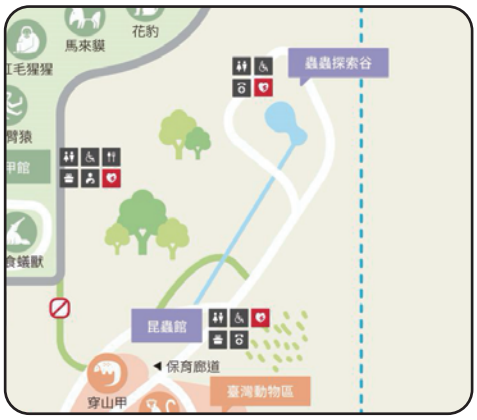

請到**蟲蟲探索谷**樹冠層區找出1-2種昆蟲
並說出**名字**及**昆蟲腳**的種類與功用？

	1	2
名字		
昆蟲腳種類		
昆蟲腳功能		

4.****

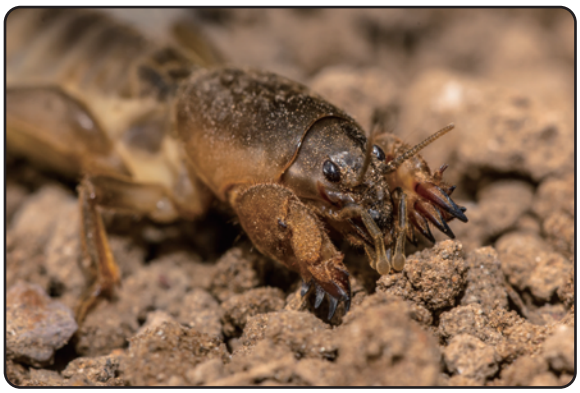

螻蛄腳上有的感覺受器是？（圈選）

A.聽覺　B.嗅覺　C.視覺